Nombre _____

Búsqueda de figuras

Tu reto

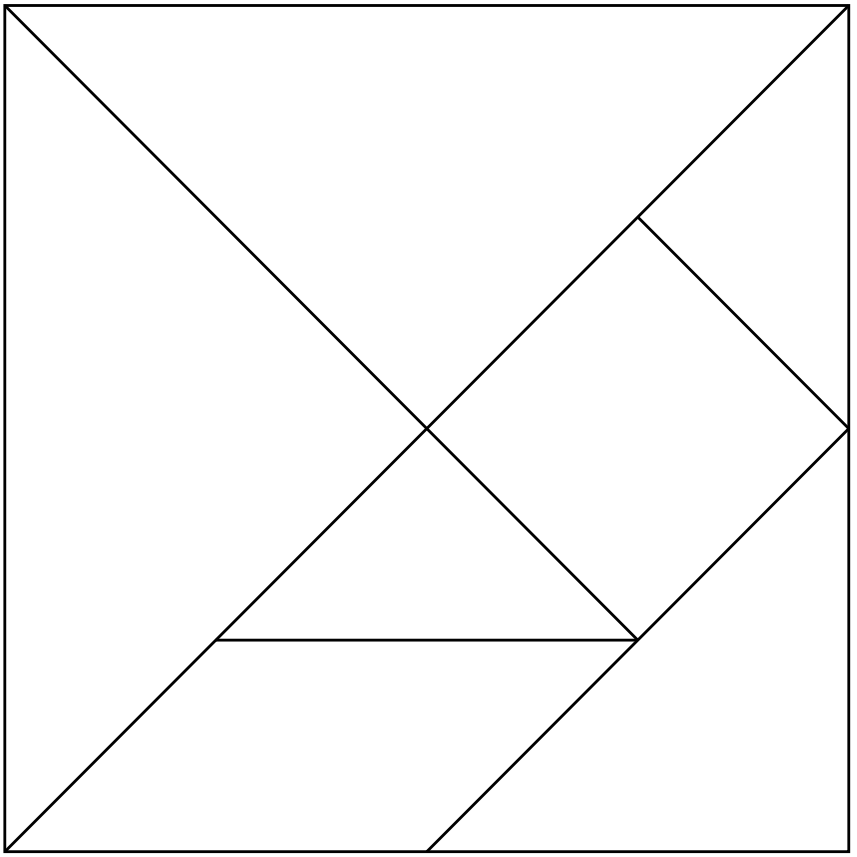

Mira las diferentes figuras que hay en el siguiente cuadrado. Halla cuadriláteros, triángulos, hexágonos y pentágonos. Traza las figuras que encuentres y cuenta los lados. Dibuja lo que encuentres en la **Hoja de respuestas**. Halla al menos 2 figuras de cada tipo.

©Curriculum Associates, LLC
Reproducción permitida para uso en el salón.

Actividad de extensión **Hoja de respuestas** Nombre _____

Búsqueda de figuras

Se proporcionan posibles respuestas. Verifique el trabajo de los estudiantes. Las respuestas deben mostrar una comprensión de los atributos de los cuadriláteros, los triángulos, los hexágonos y los pentágonos.

Cuadriláteros

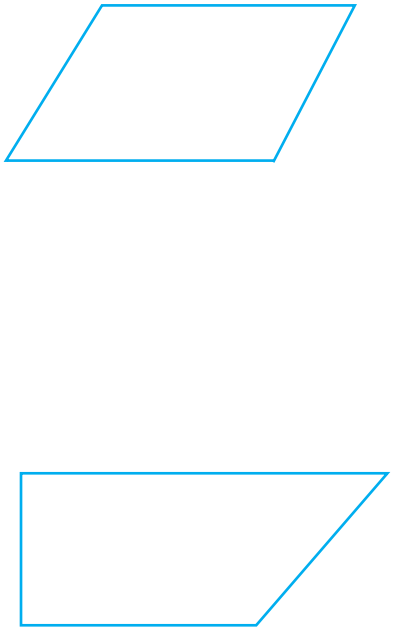

Triángulos

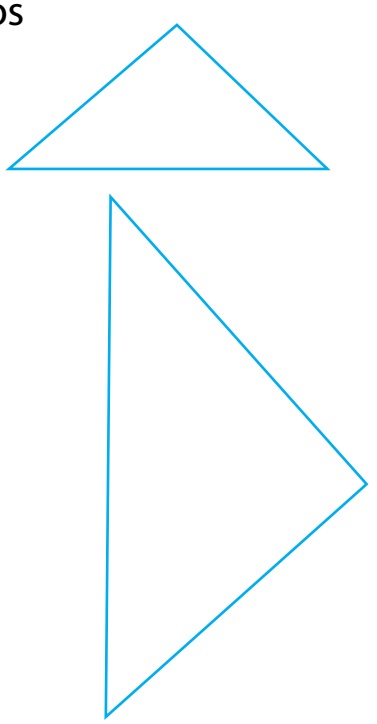

Hexágonos

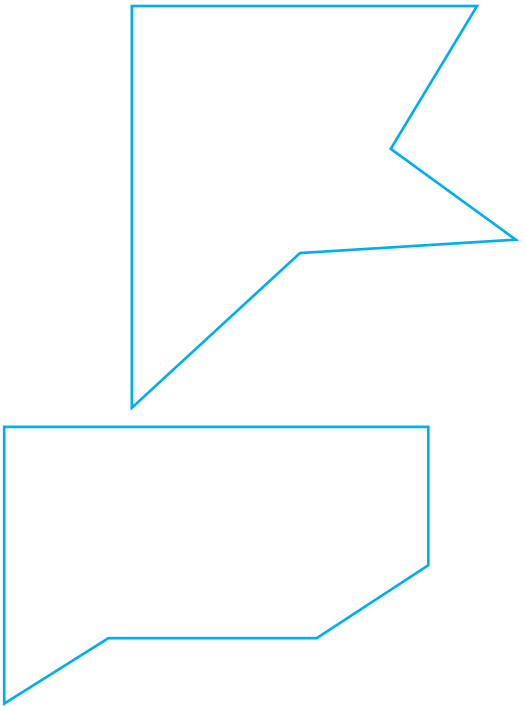

Pentágonos

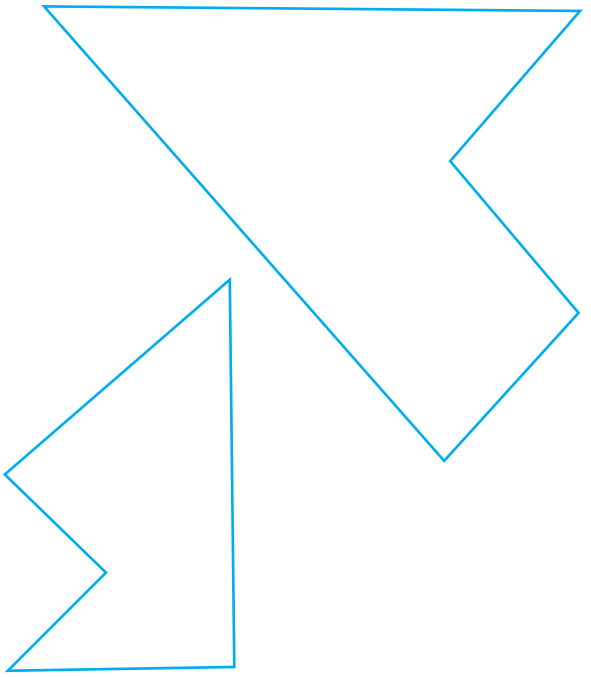

©Curriculum Associates, LLC
Reproducción permitida para uso en el salón.

Rectángulos revueltos

Tu reto

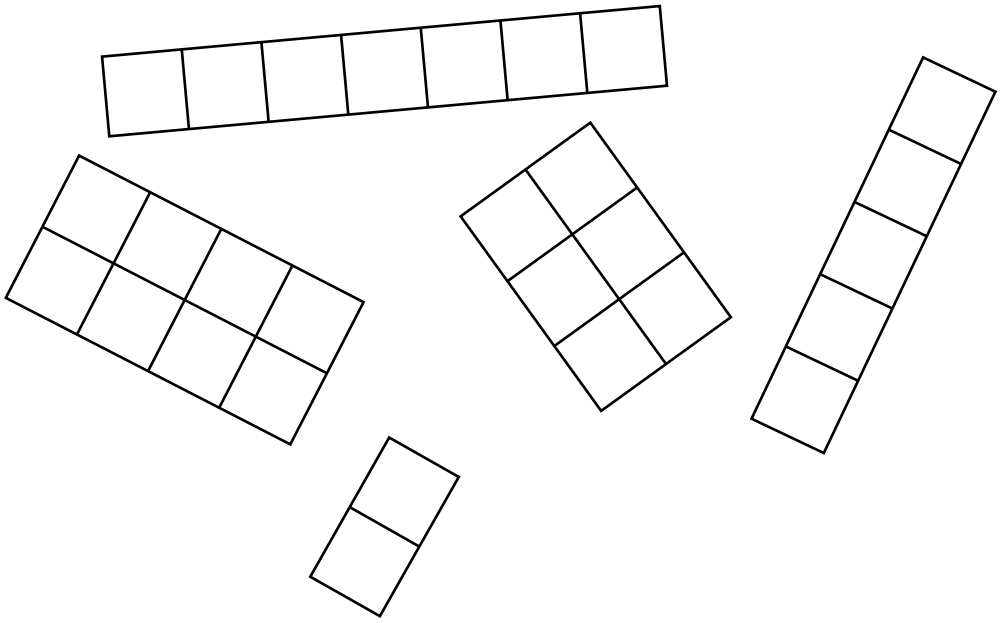

1. Usa los cinco rectángulos para hacer un rectángulo más grande en la cuadrícula.

2. ¿Cuántos cuadrados hay en el nuevo rectángulo? Muestra dos maneras de hallar la respuesta.

©Curriculum Associates, LLC
Reproducción permitida para uso en el salón.

Rectángulos revueltos

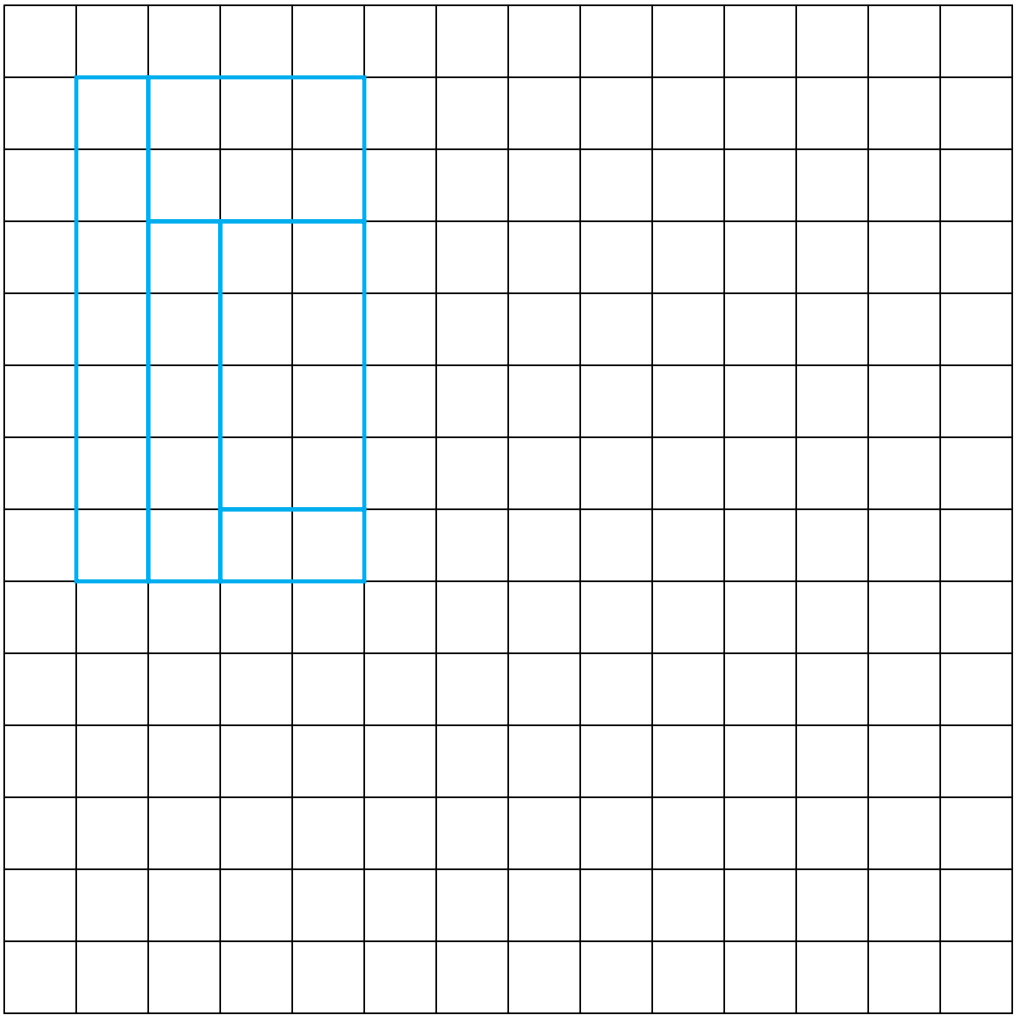

Las respuestas variarán. Se muestra una posible respuesta.

¿Cuántos cuadrados? Muestras dos maneras de resolverlo.

Las respuestas variarán. Se proporcionan posibles respuestas.

1. **7 + 5 + 6 + 8 + 2 = 28**
2. **7 + 7 + 7 + 7 = 28**

©Curriculum Associates, LLC
Reproducción permitida para uso en el salón.